Tasg 1

Patrwm gwylio

Edrychwch ar y graffiau hyn eto.

Graff 1

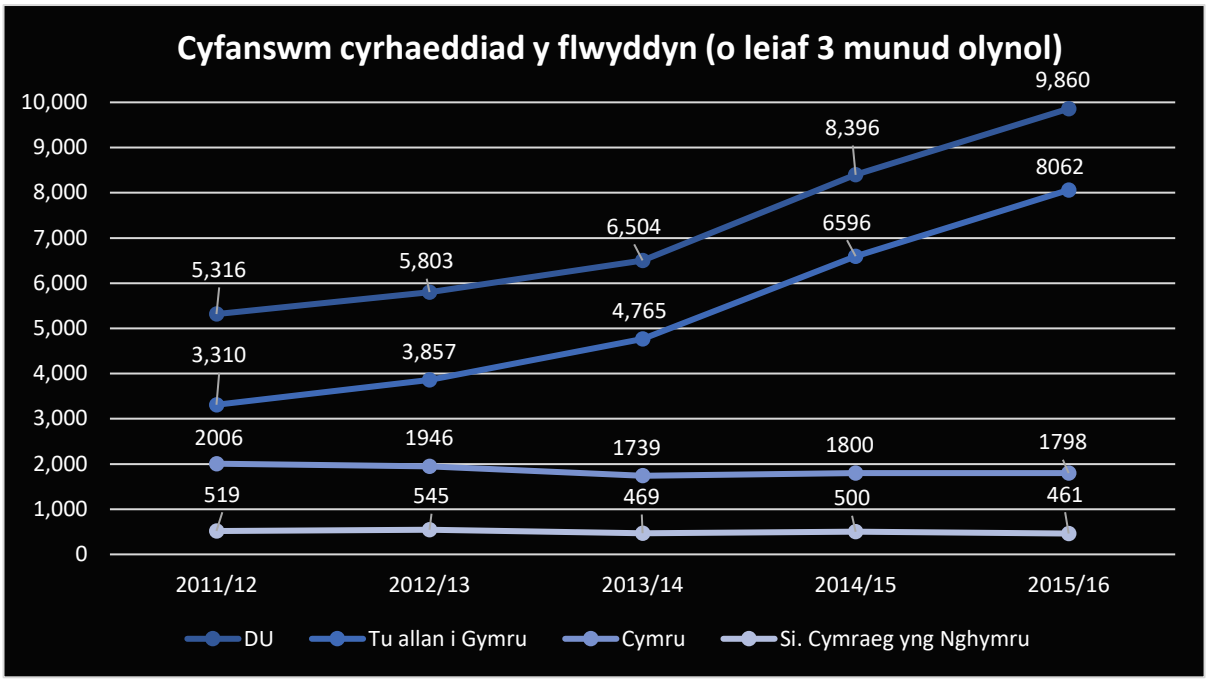

1. Beth mae'r graff yn ei ddangos am nifer y bobl sy'n gwylio S4C? Ysgrifennwch 5 ffaith.
   Rhaid i chi gynnwys ystadegau manwl, e.e. faint o gynnydd, lleihad ac ati.

2. Meddyliwch am resymau posib dros y canlyniadau hyn.
3. Mewn grŵp, trafodwch y ffeithiau a'r rhesymau rydych chi wedi eu nodi.

Graff 2

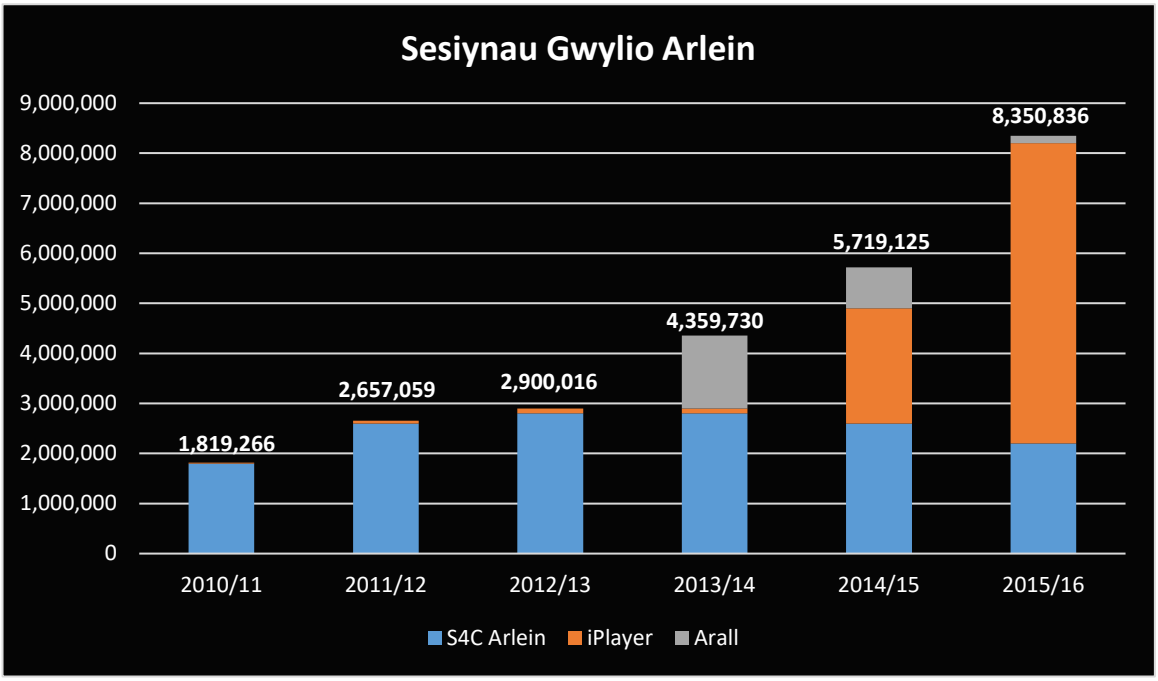

Graff 3

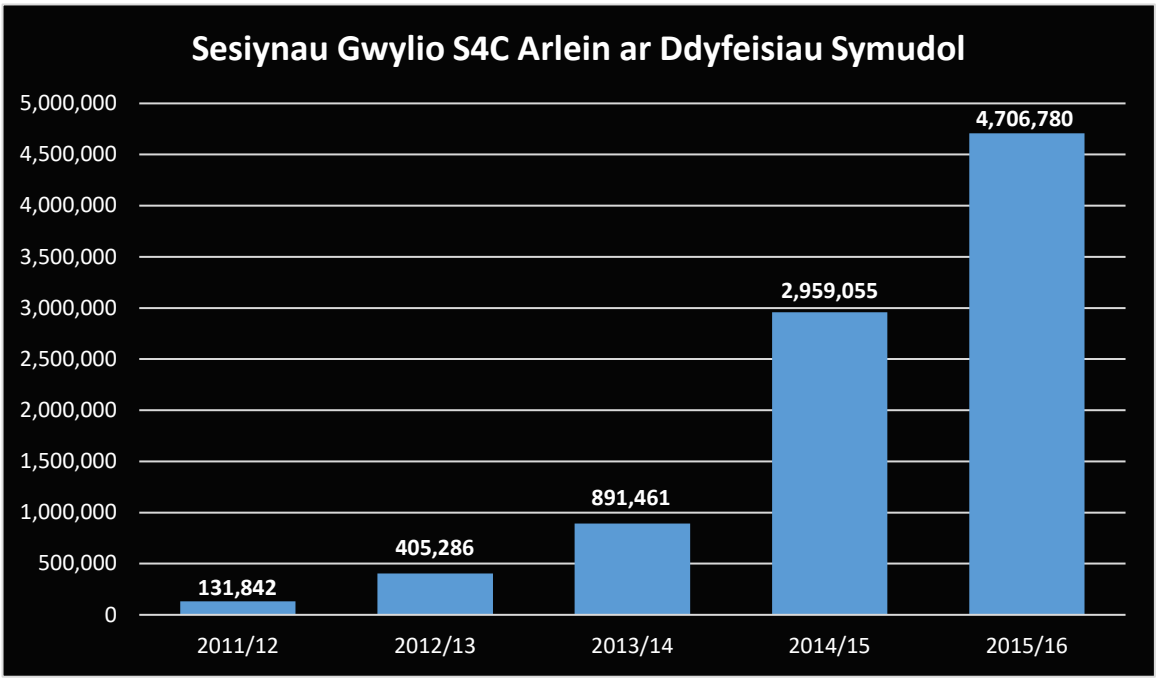

PATRWM GWYLIO

1. Beth mae’r graffiau'n ei ddangos am gyfrwng gwylio S4C?
   Ysgrifennwch 5 ffaith.
   Rhaid i chi gynnwys ystadegau manwl, e.e. faint o gynnydd, lleihad ac ati.

2. Meddyliwch am resymau posib dros y canlyniadau hyn.
3. Mewn grŵp, trafodwch y ffeithiau a’r rhesymau rydych chi wedi eu nodi.

Patrwm gwylio’r dosbarth

4.

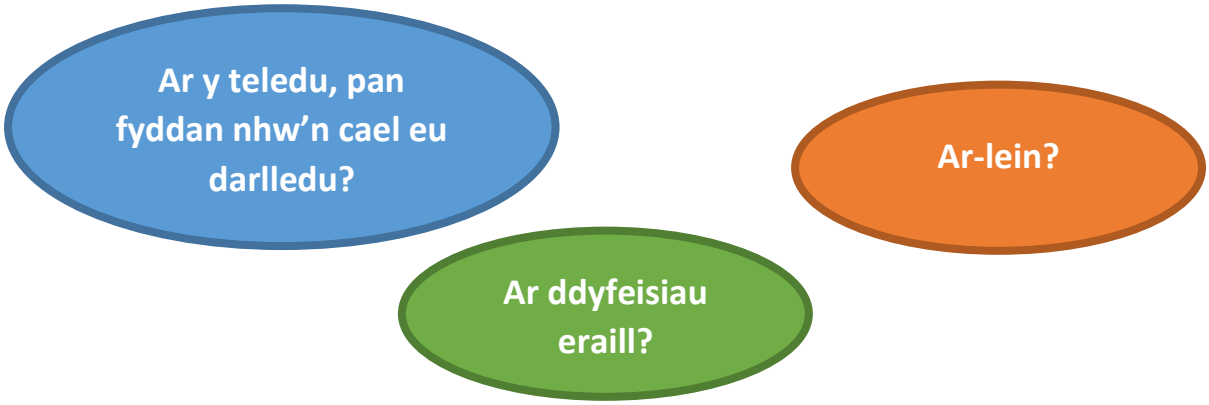

Sut mae’r dosbarth yn gwylio rhaglenni teledu?

   Gwnewch holiadur i weld pa gyfryngau mae aelodau’r dosbarth yn eu defnyddio i wylio rhaglenni teledu – a pha mor aml maen nhw’n gwneud hyn.

   Gwnewch graff i ddangos y canlyniadau.

5. Beth yw manteision ac anfanteision y gwahanol gyfryngau?
   Trafodwch y cwestiwn mewn grŵp.